Lección 3: Contemos 2 grupos de dibujos que están en desorden

- Descubramos cuántas cosas hay en dos grupos que están en desorden.

CC BY 2021 Illustrative Mathematics®

CC BY 2021 Illustrative Mathematics®

3.1: Contemos dibujos en orden y en desorden

1.

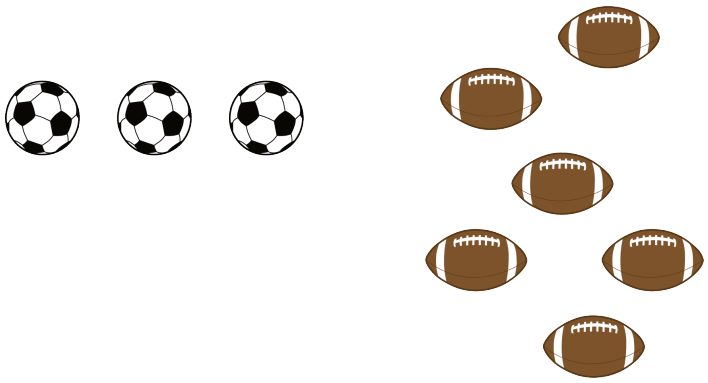

_____

- - - - - - - - - - - - - - - - - -

Hay _____ balones.

2.

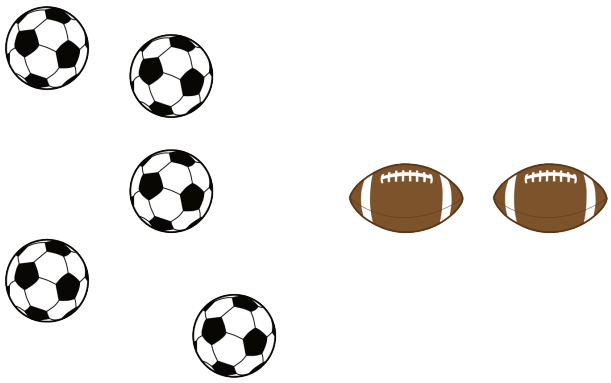

_____

- - - - - - - - - - - - - - - - - -

Hay _____ balones.

CC BY 2021 Illustrative Mathematics®

CC BY 2021 Illustrative Mathematics®

3.

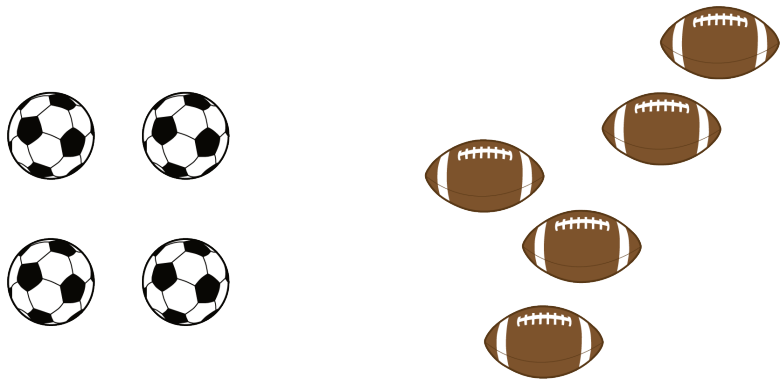

Hay _____ balones.

4.

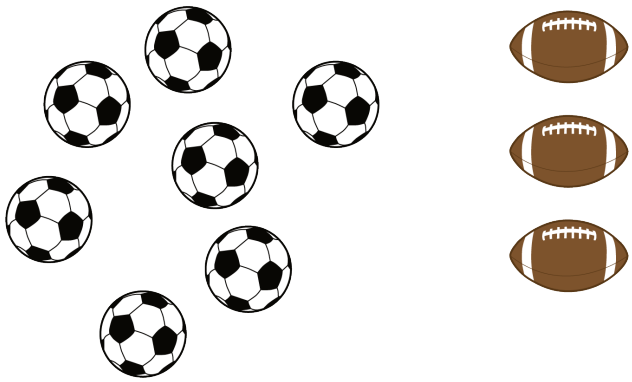

Hay _____ balones.

CC BY 2021 Illustrative Mathematics®

CC BY 2021 Illustrative Mathematics®

3.2: Contemos dibujos que están en desorden

1.

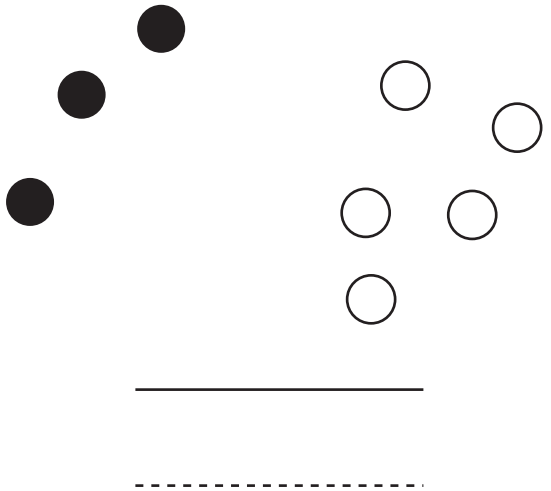

Hay _____ círculos.

2.

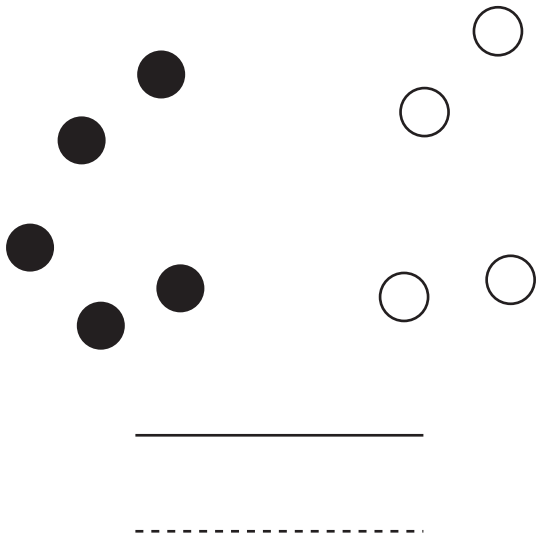

Hay _____ círculos.

CC BY 2021 Illustrative Mathematics®

CC BY 2021 Illustrative Mathematics®

3.

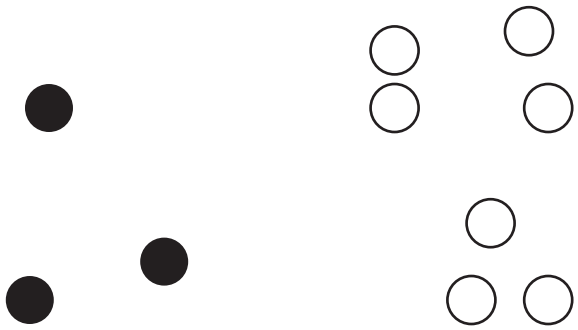

Hay _____ círculos.

4.

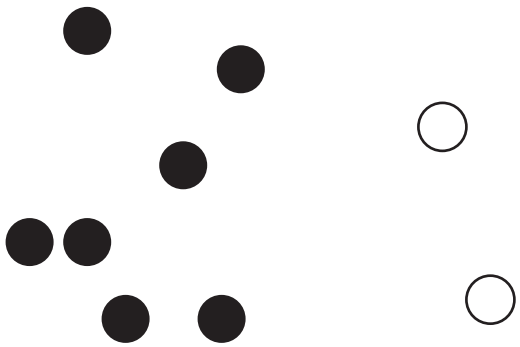

Hay _____ círculos.

CC BY 2021 Illustrative Mathematics®

CC BY 2021 Illustrative Mathematics®

3.3: Centros: Momento de escoger

Escoge un centro.

Lanza y suma

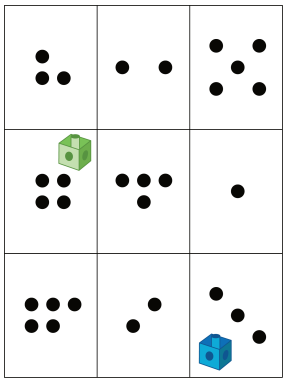

Mi mate-libreta

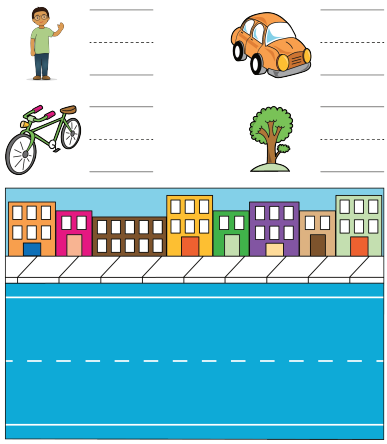

Haz una como la mía

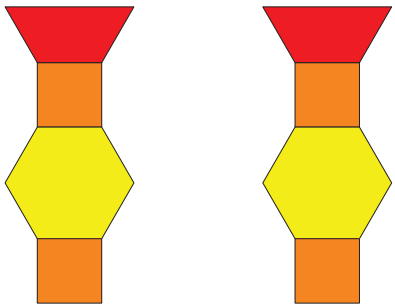

CC BY 2021 Illustrative Mathematics®

CC BY 2021 Illustrative Mathematics®